INTERRO

MATHS

SUJET

PREMIÈRE
TECHNOLOGIQUE

Modèle CCYC : ©DNE
Nom de famille (naissance) :
(Suivi s'il y a lieu, du nom d'usage)
Prénom(s) :
N° candidat :
N° d'inscription :
(Les numéros figurent sur la convocation.)
Liberté • Égalité • Fraternité
RÉPUBLIQUE FRANÇAISE
Né(e) le : / /
1.1

PARTIE II

Calculatrice autorisée.
Cette partie est composée de trois exercices indépendants.

Exercice 2 (5 points)

On considère la suite u de premier terme $u(0) = 200$ et telle que pour tout entier positif n :

$$u(n+1) = u(n) + 20$$

1) Calculer $u(1)$.

2)
a) Quelle est la nature de la suite u ? Argumenter la réponse.

b) Quel est le sens de variation de la suite u ? Justifier la réponse.

3) Sur le repère fourni en **annexe à rendre avec la copie**, les termes $u(0)$ et $u(1)$ de la suite sont représentés.
Compléter le repère, en y représentant le terme $u(2)$ de la suite.

4) Parmi les situations suivantes, laquelle pourrait-être modélisée grâce à la suite u ? Justifier la réponse.

- Situation A : une entreprise a vendu 200 unités d'un nouveau produit la première année. Chaque année elle en vend 10 % de plus que l'année précédente.

- Situation B : une entreprise a vendu 200 unités d'un nouveau produit la première année. Chaque année elle en vend 20 % de plus que l'année précédente.

- Situation C : une entreprise a vendu 200 unités d'un nouveau produit la première année. Chaque année elle en vend 20 de plus que l'année précédente.

Exercice 3 (5 points)

Soit f la fonction définie sur l'intervalle $[0; 5]$ par :

$$f(x) = x^3 - 7{,}5\,x^2 + 18\,x - 11{,}5$$

1) Calculer $f(1)$.

2)

a) Calculer $f'(x)$ pour tout nombre x de l'intervalle $[0; 5]$.

b) Vérifier que pour tout nombre x de l'intervalle $[0; 5]$, on a :

$$f'(x) = 3\,(x-3)(x-2)$$

c) Dresser le tableau de signes de $f'(x)$ sur l'intervalle $[0; 5]$.

3) Parmi les trois affirmations suivantes, une seule est vraie. Dire laquelle en justifiant :

- Affirmation 1 :
  f est croissante sur l'intervalle $[0; 5]$.

- Affirmation 2 :
  f est croissante sur l'intervalle $[0; 2]$ puis constante sur l'intervalle $[2; 3]$ puis croissante sur l'intervalle $[3; 5]$.

- Affirmation 3 :
  f est croissante sur l'intervalle $[0; 2]$ puis décroissante sur l'intervalle $[2; 3]$ puis croissante sur l'intervalle $[3; 5]$.

Modèle CCYC : ©DNE
Nom de famille (naissance) :
(Suivi s'il y a lieu, du nom d'usage)
Prénom(s) :
N° candidat :
N° d'inscription :
(Les numéros figurent sur la convocation.)
Liberté • Égalité • Fraternité
RÉPUBLIQUE FRANÇAISE
Né(e) le : / /
1.1

Exercice 4 (5 points)

Une entreprise fabrique 1 000 cartes électroniques. Les cartes sont fabriquées soit sur une chaîne de production A soit sur une chaîne de production B.

On estime que 60 % des cartes électroniques sont fabriquées sur la chaîne de production A.
Par ailleurs :

- parmi les cartes électroniques fabriquées sur la chaîne de production A, 3 % sont défectueuses,
- parmi les cartes électroniques fabriquées sur la chaîne de production B, 12 % sont défectueuses.

1) Recopier et compléter le tableau d'effectifs ci-dessous :

Etat / Chaine de fabrication	Carte défectueuse	Carte non défectueuse	Total
A	18		600
B			
Total			1 000

2) Un salarié du service de contrôle qualité choisit au hasard une carte électronique parmi les 1000 cartes fabriquées.
On définit les évènements suivants :
   - A : « La carte électronique a été fabriquée sur la chaîne de production A » ;
   - B: « La carte électronique a été fabriquée sur la chaîne de production B » ;
   - D: « La carte électronique est défectueuse ».

   a) Calculer la probabilité que la carte électronique ait été fabriquée sur la chaîne de production A et qu'elle soit défectueuse.

   b) Vérifier que $\boldsymbol{p(D) = 0,066}$.

3) Le script écrit en langage « Python » ci-dessous simule une loi de probabilité. On rappelle que la fonction random du module random renvoie un nombre aléatoire compris entre 0 et 1.

```
def simuler_defaut():
     tirage_defaut = random()
     if tirage_defaut < 0.066 :
          return 1
     else:
          return 0
```

a) Donner le nom de la loi de probabilité simulée par cette fonction ainsi que son paramètre.

b) On utilise ce script pour simuler l'expérience consistant à tester si une carte électronique choisie au hasard présente un défaut. Quelle valeur renvoie la fonction `simuler_defaut` lorsque la simulation correspond au choix d'une carte électronique présentant un défaut ?

Modèle CCYC : ©DNE
Nom de famille *(naissance)* :
(Suivi s'il y a lieu, du nom d'usage)
Prénom(s) :
N° candidat :
N° d'inscription :
(Les numéros figurent sur la convocation.)
Liberté • Égalité • Fraternité
RÉPUBLIQUE FRANÇAISE
Né(e) le : / /
1.1

Annexe – Exercice 2

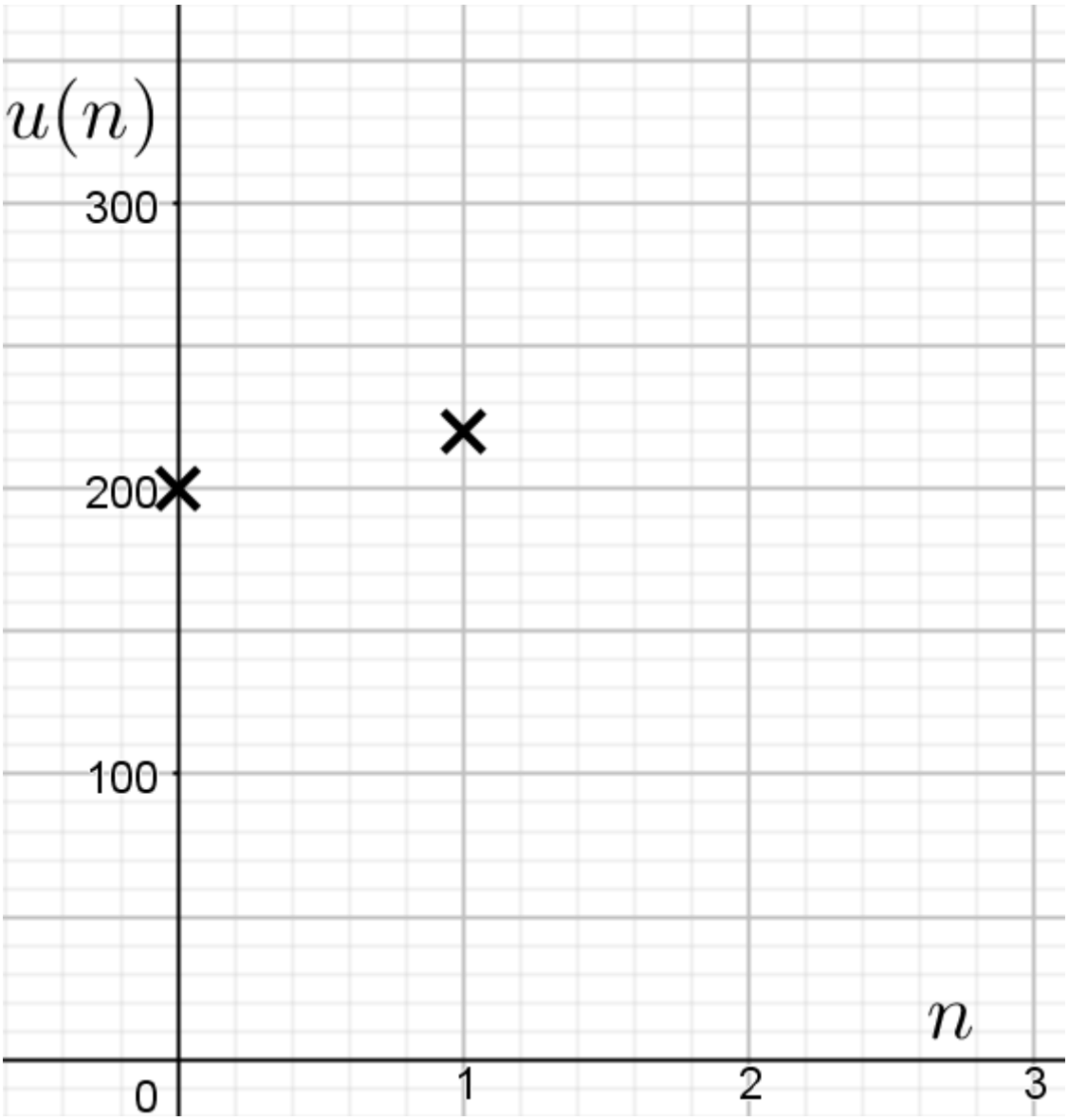

T1CMATH03614